Όνομα:_____

1. Κάνε τη σωστή αντιστοίχιση όπως το παράδειγμα

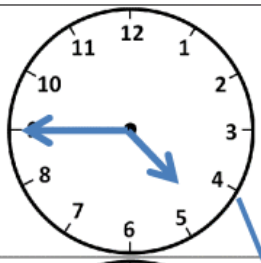	5 και τέταρτο	5:15
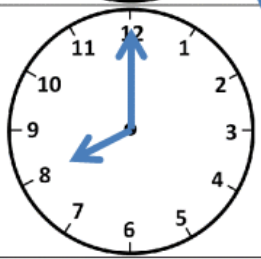	3 ακριβώς	4:45
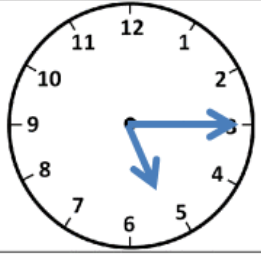	5 παρά τέταρτο	3:00
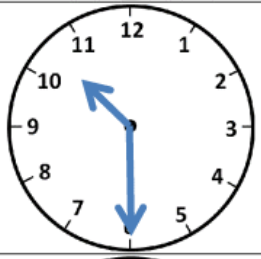	8 ακριβώς	10:30
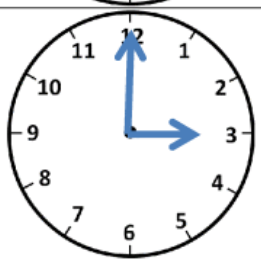	10 και μισή	8:00