Όνομα:_____

1. Σχημάτισε γεωμετρικά σχήματα

παραλληλόγραμμο			
πεντάγωνο			
εξάγωνο			
οχτάγωνο			