Μετρώ το βάρος (α)

Όνομα:_____

1.

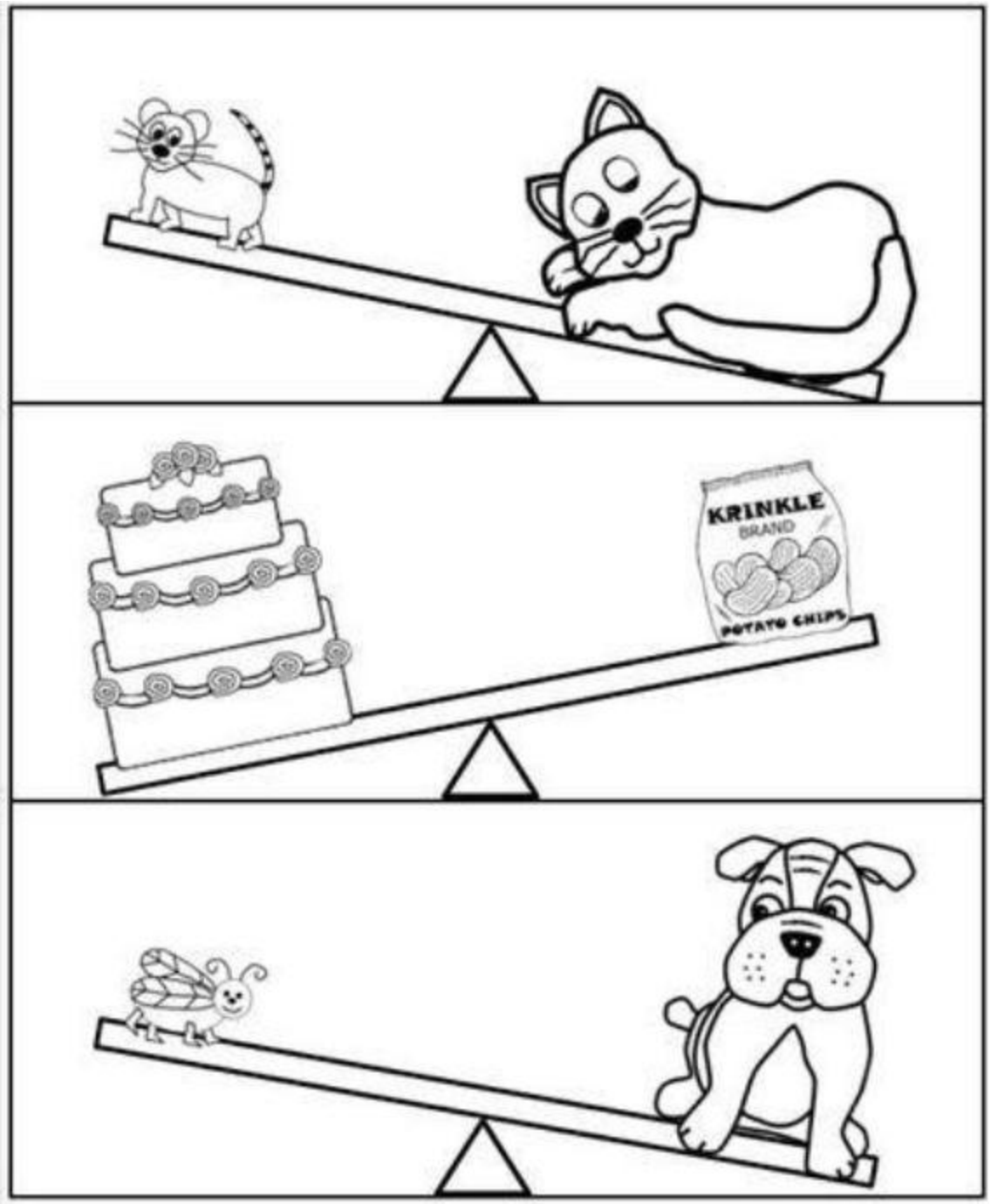

Χρωμάτισε το πιο βαρύ

2.

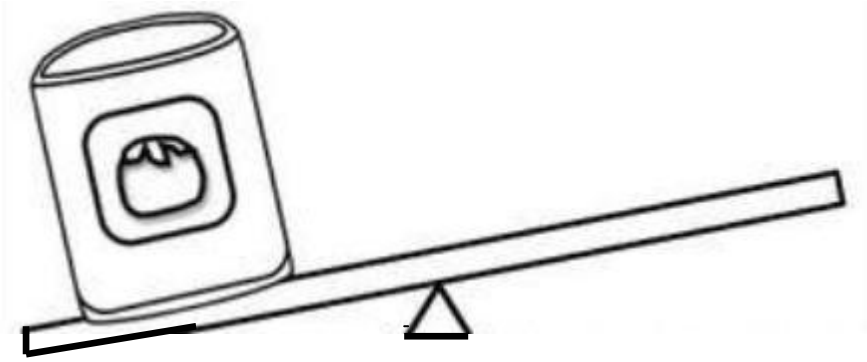

Σχεδίασε ένα αντικείμενο που να είναι πιο ελαφρύ από την κονσέρβα ντομάτας

3.

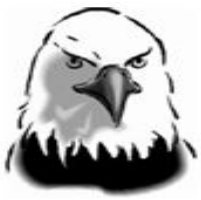

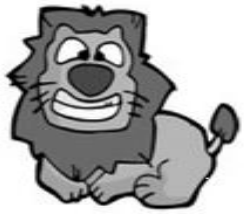

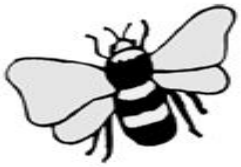

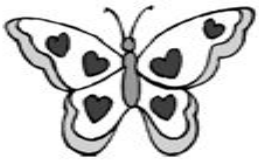

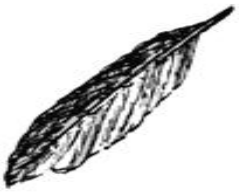

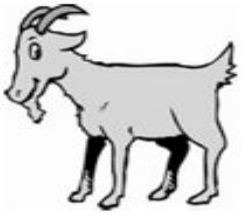

Βάζω τους αριθμούς 1,2,3 από το πιο ελαφρύ στο πιο βαρύ