Μέτρηση μεγεθών

Όνομα: _____

1.

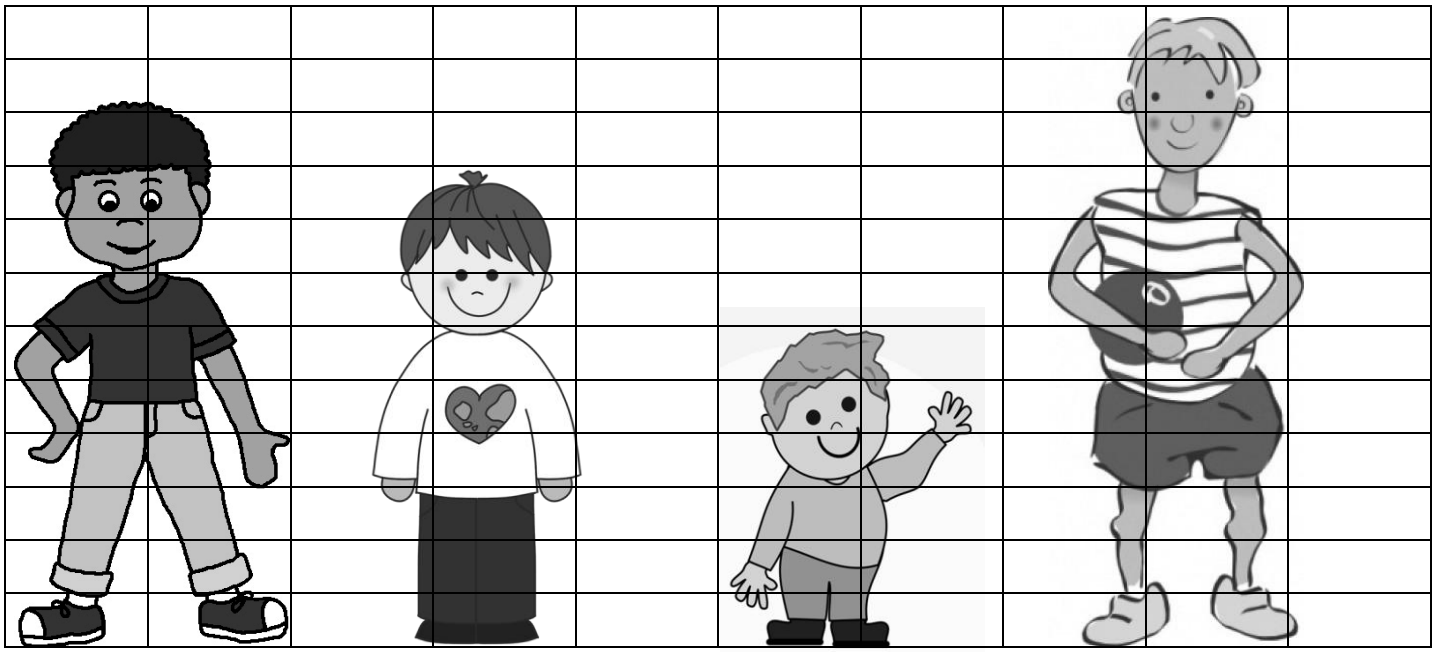

Πόσα τετράγωνα είναι το ύψος κάθε παιδιού

2.

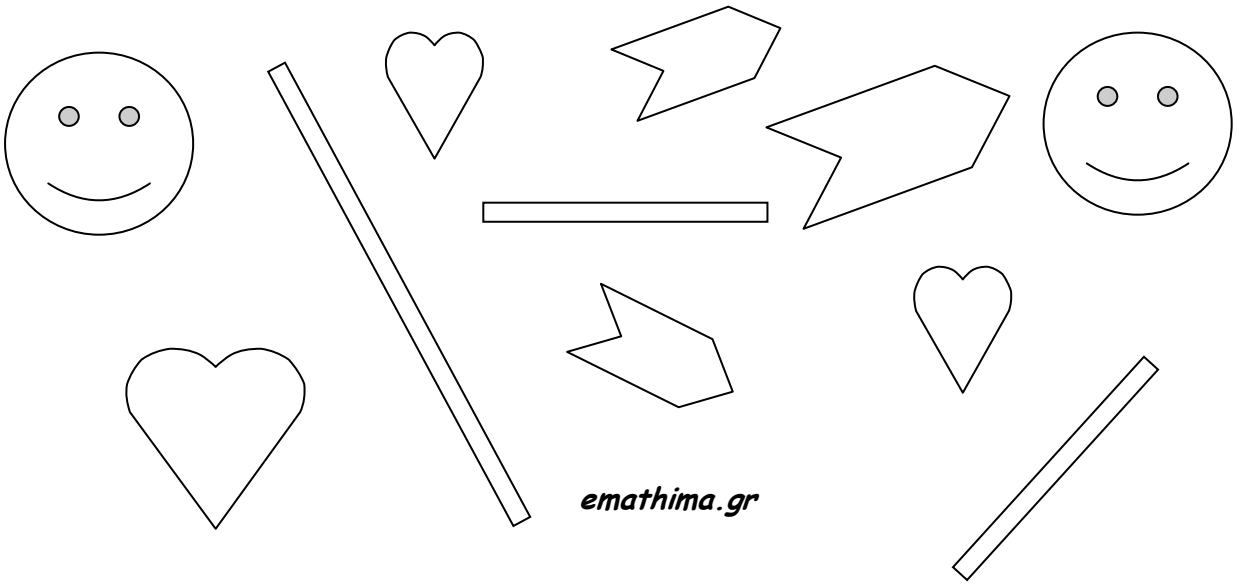

Χρωματίζω με το ίδιο χρώμα τα σχήματα που έχουν το ίδιο μέγεθος

emathima.gr

3. Ένα βαρέλι γεμίζει 3 μπουκάλια. Χρωμάτισε πόσα μπουκάλια θα γεμίσουν κάθε φορά τα βαρέλια

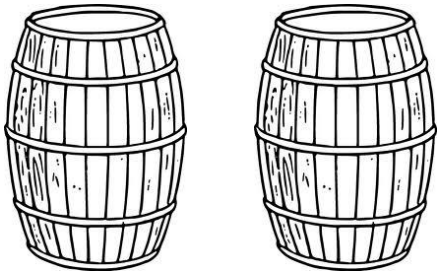

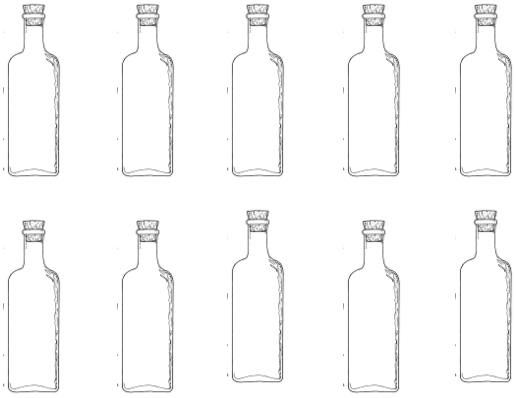

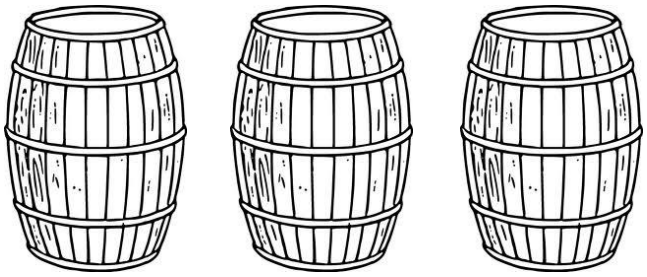

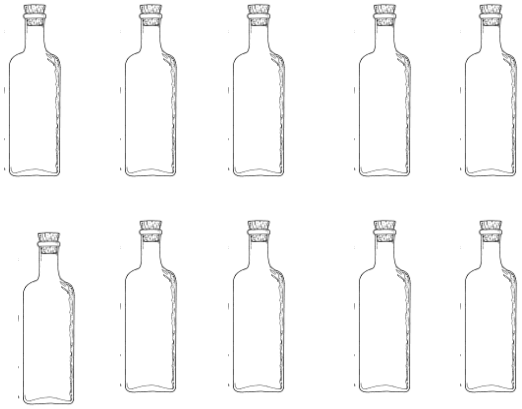

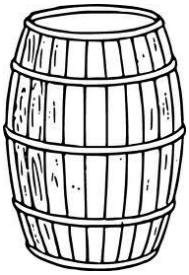

Μισό βαρέλι

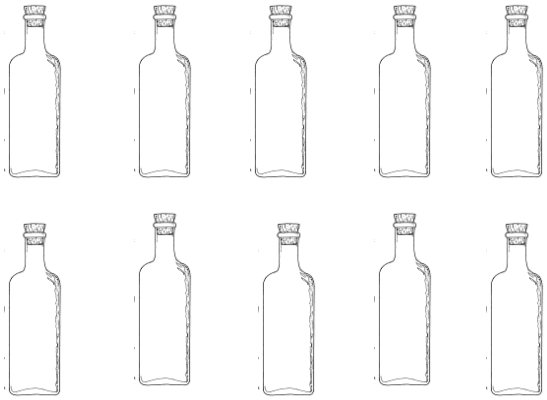